Ejercicio de Identificación: Partes del Motor de 4 Tiempos

Módulo: "Mecanización Agraria"

Centro: C.I.F.E.A. de Jumilla

Profesora: María Soriano Cano

A) Escriba el nombre de las siguientes piezas y las partes de que constan.

B) Escriba su función dentro del motor.

1

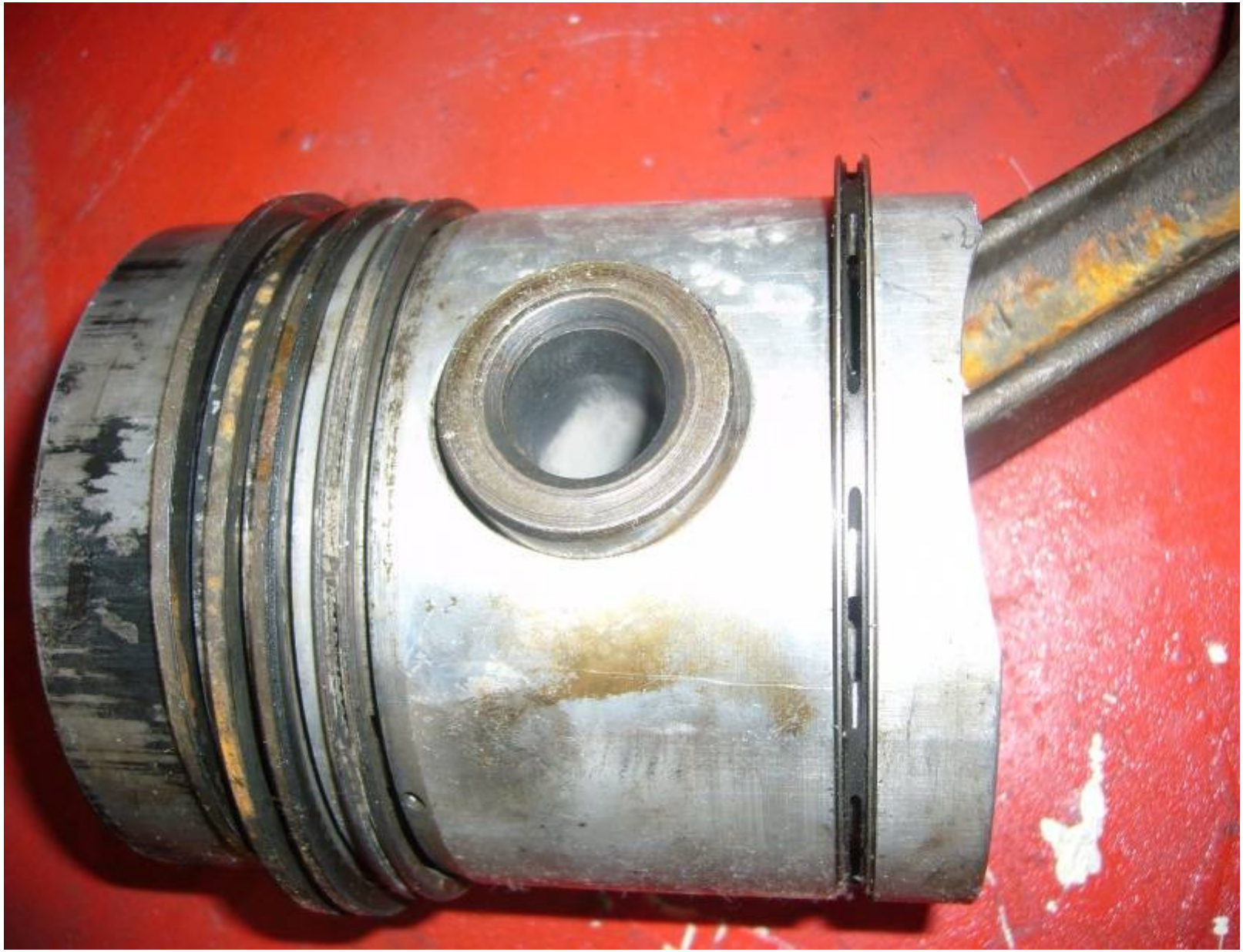

2

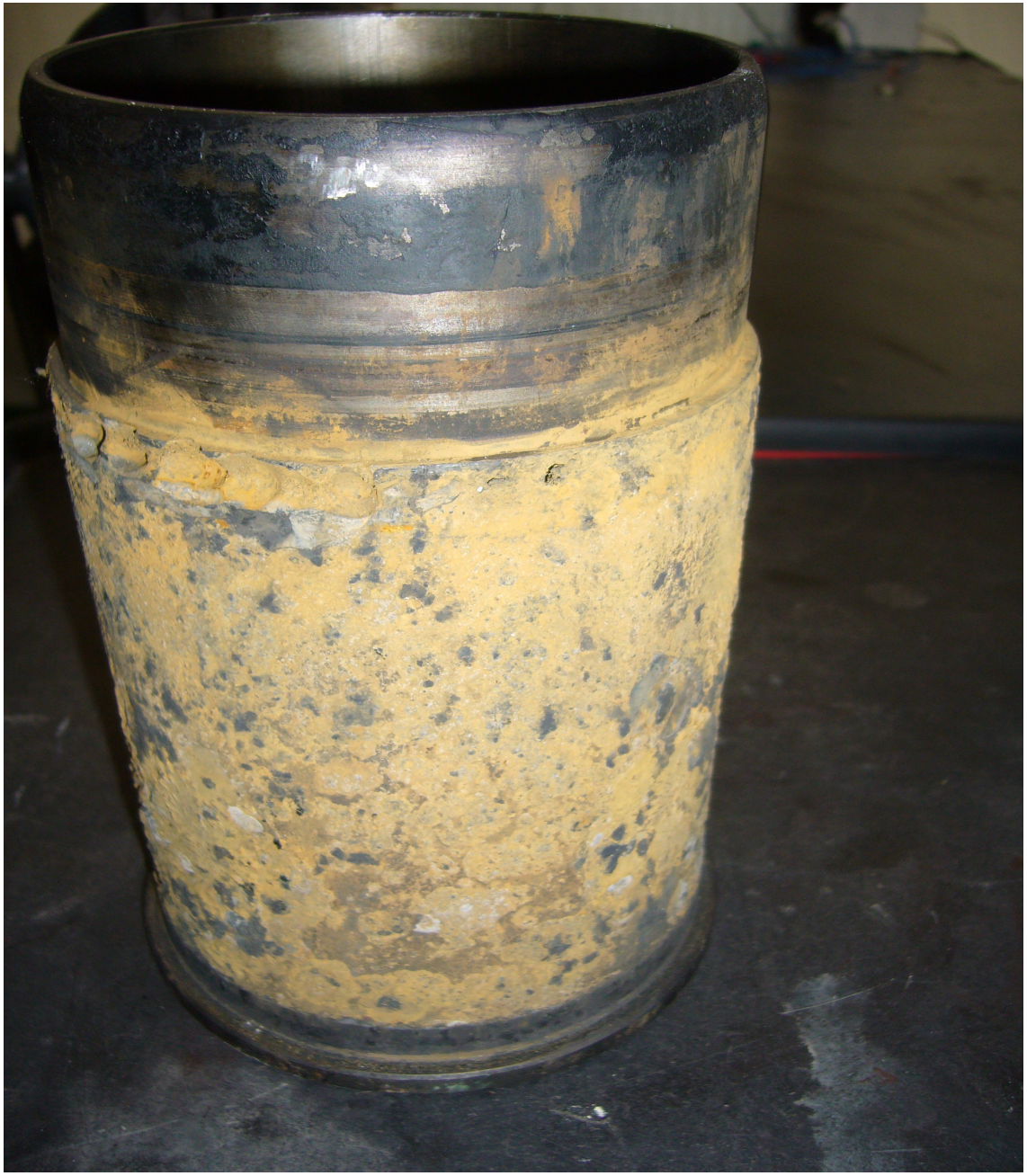

3

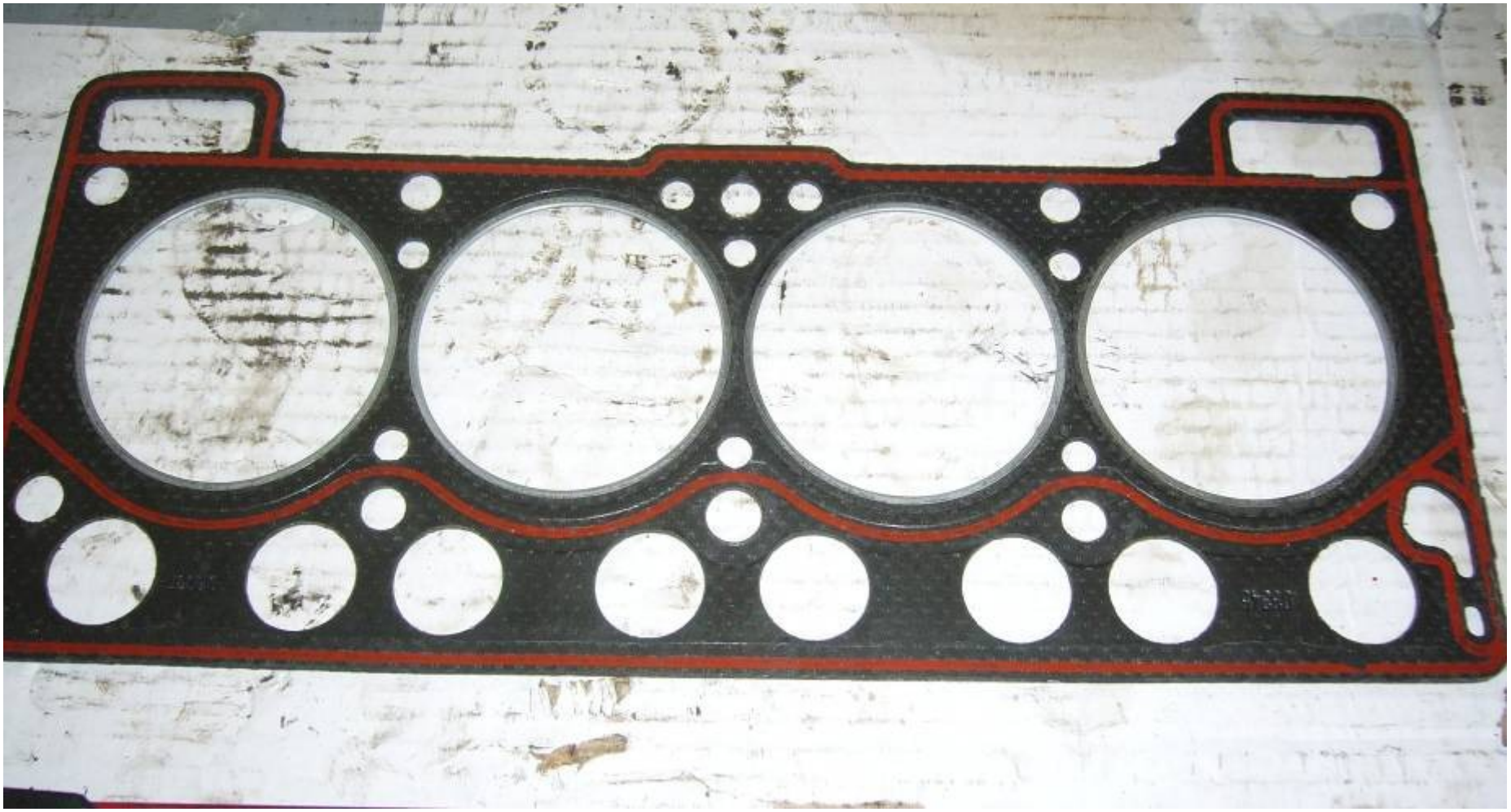

4

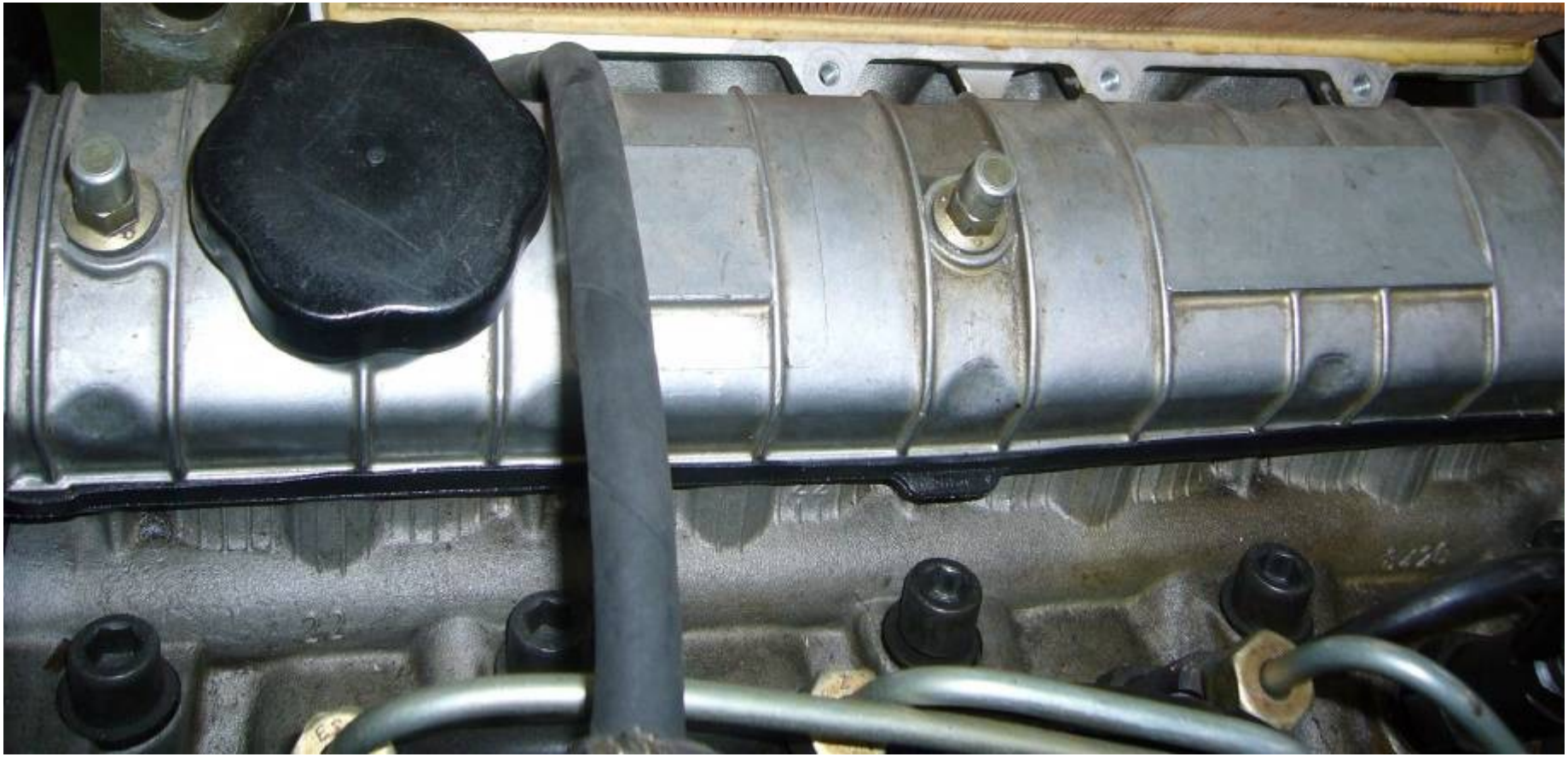

5

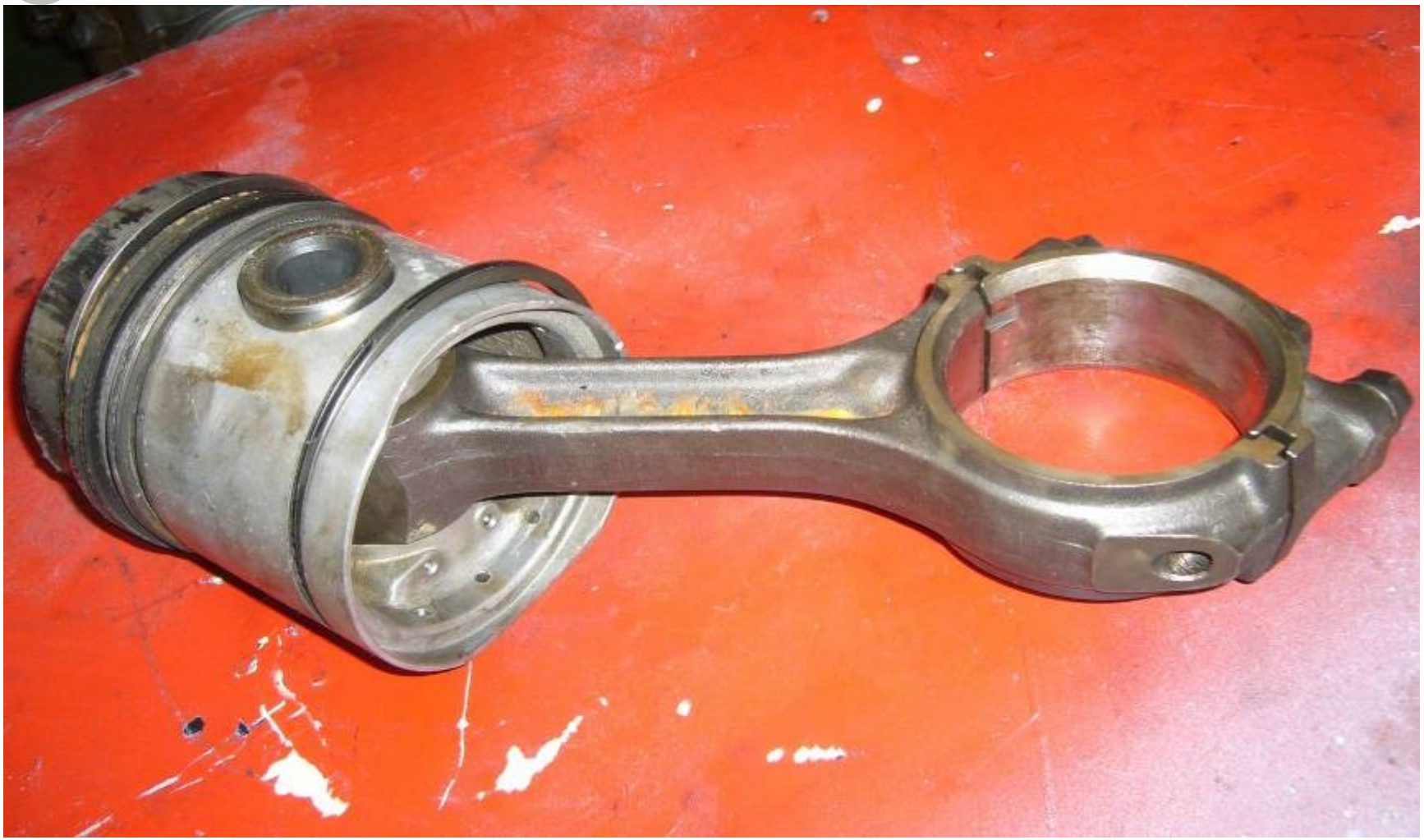

6

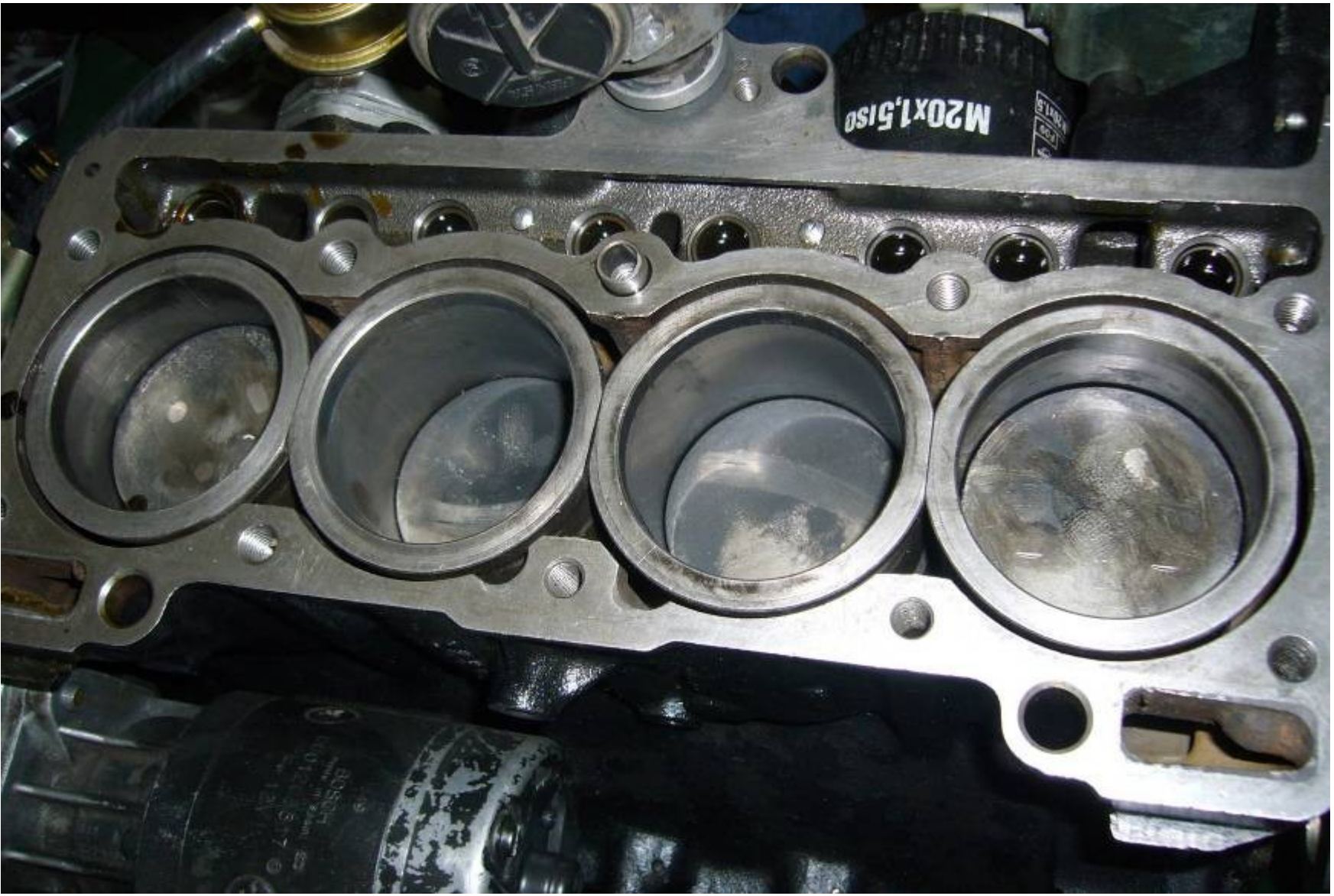

7

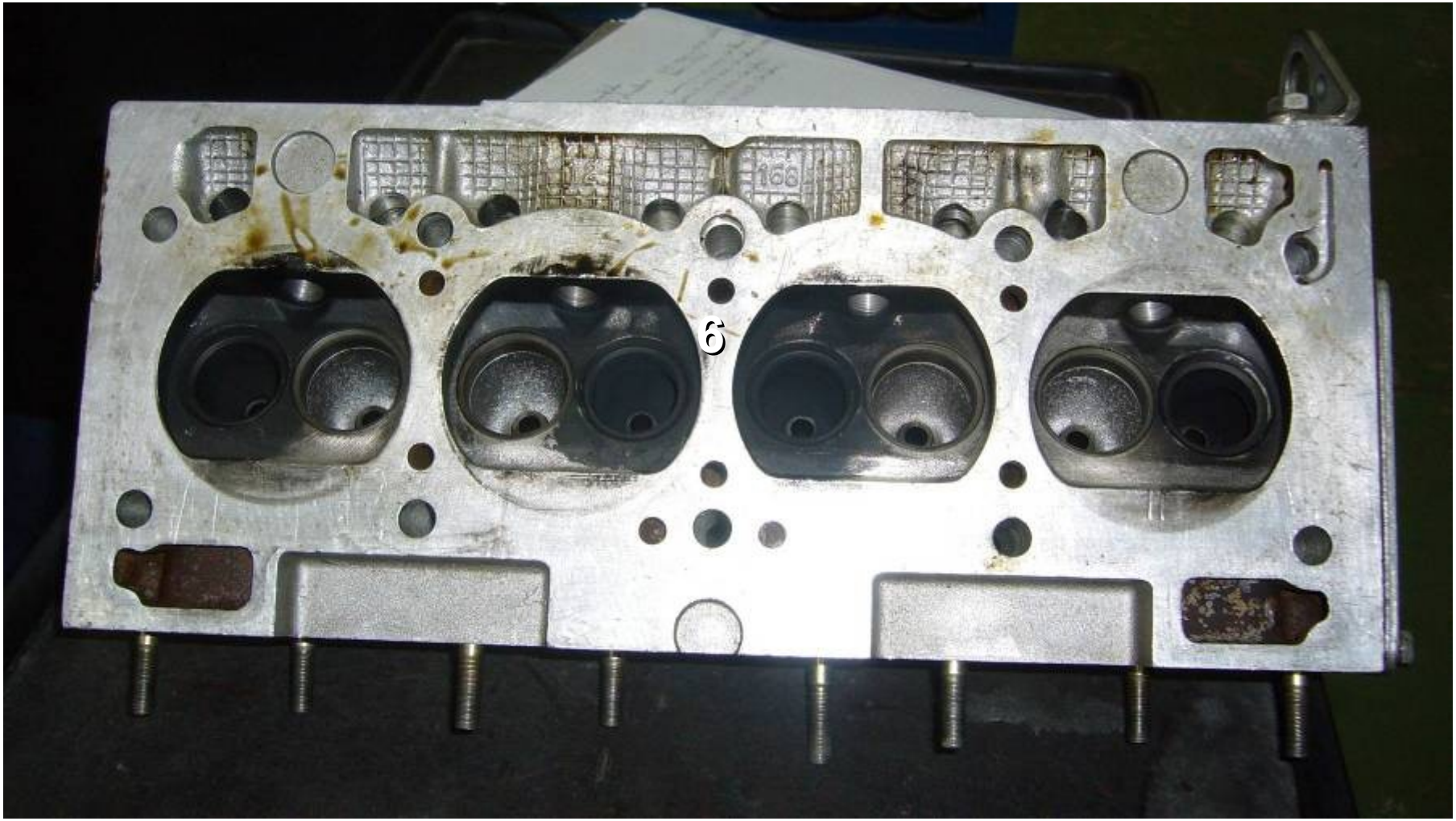

8

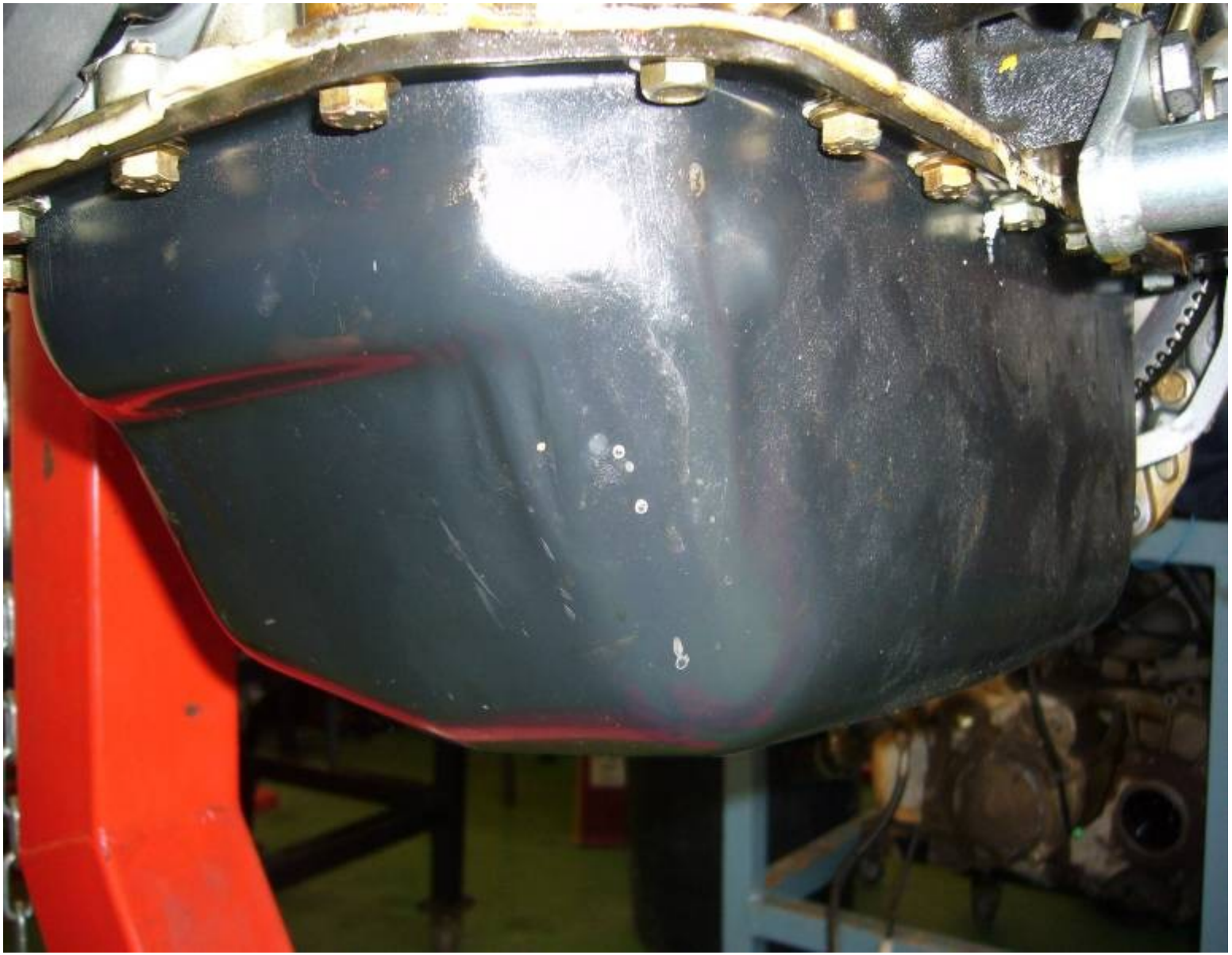

9

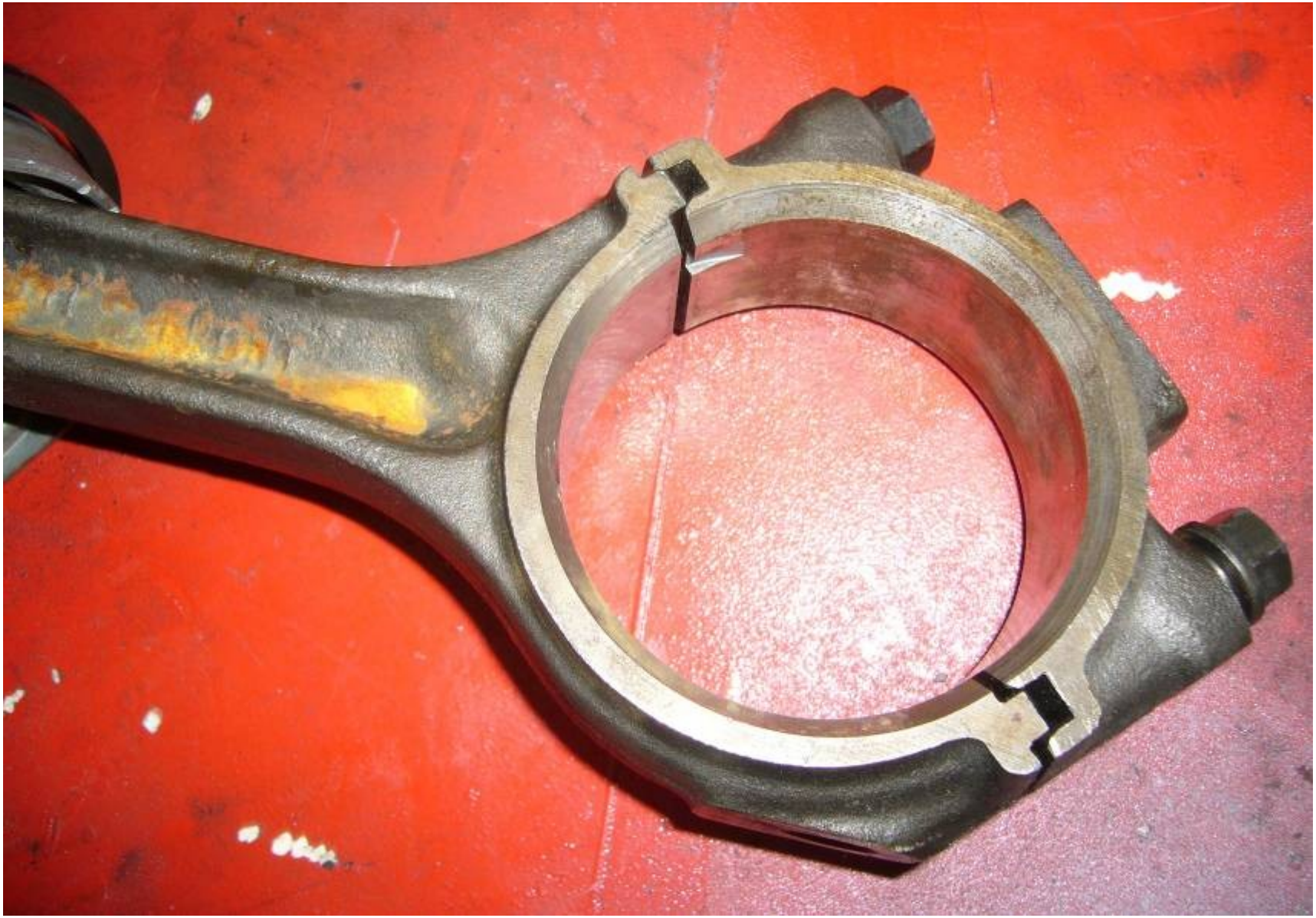

10

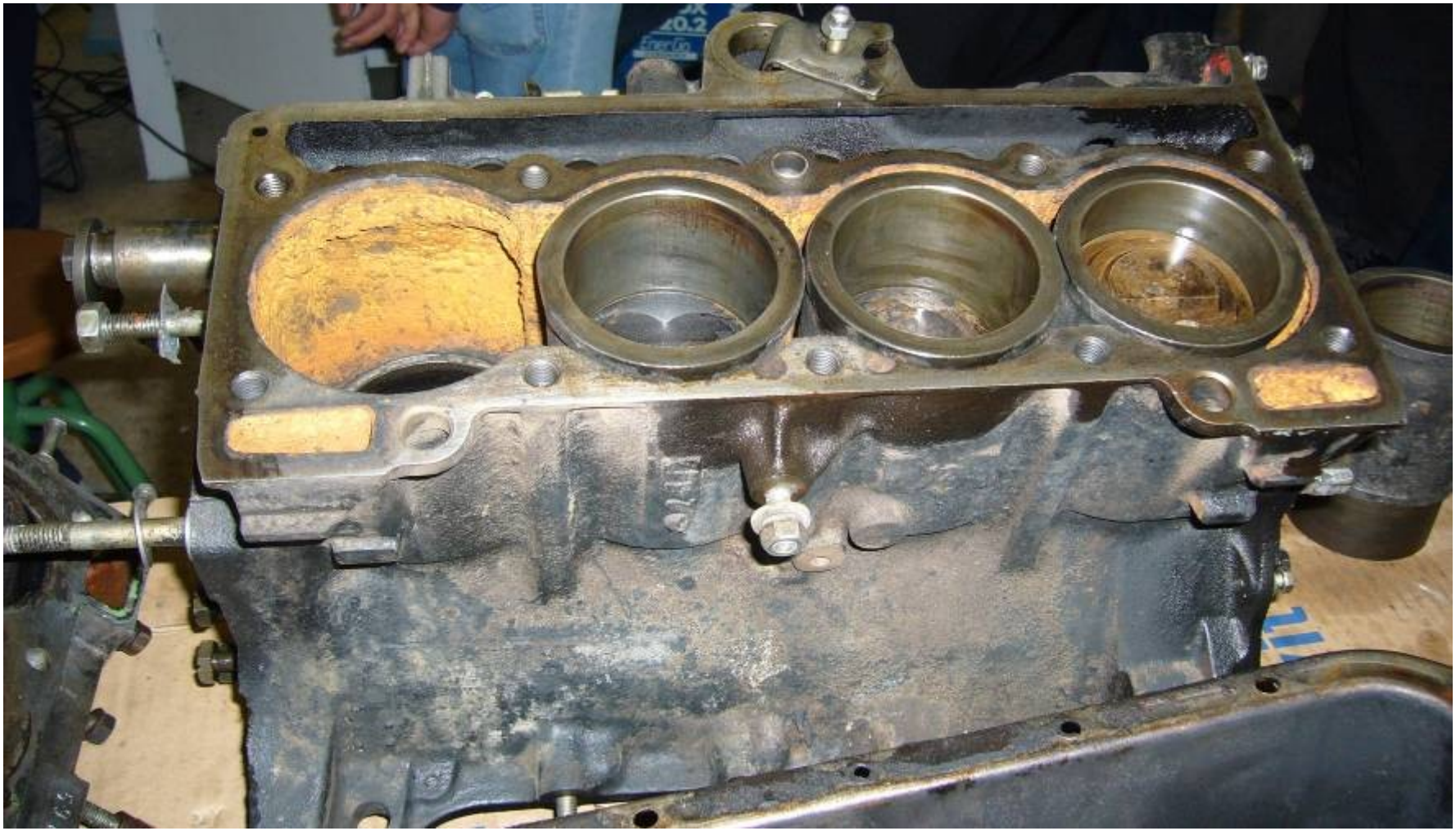